hoeveel lampjes tel je? Kleur ze allemaal

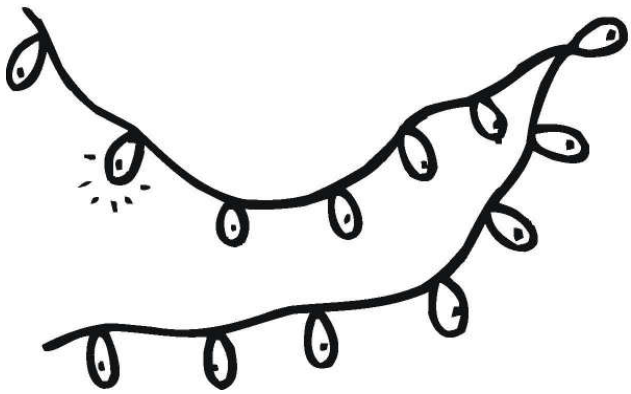

maak een reeks van 4 kleuren.

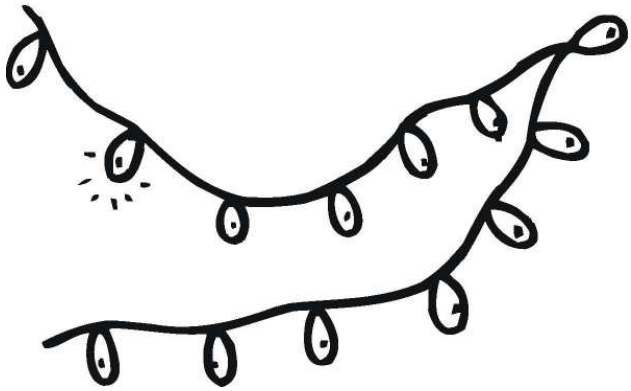

kleur de lampjes maar sla er steeds 1 over. Hoeveel lampjes heb je gekleurd?

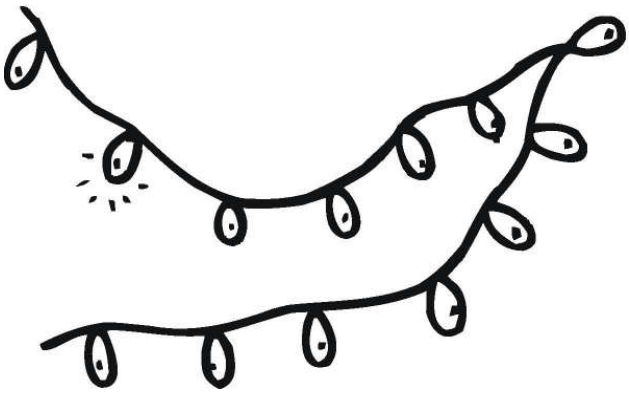

kleur op de bovenste lijn minder lampjes dan op de onderste lijn.

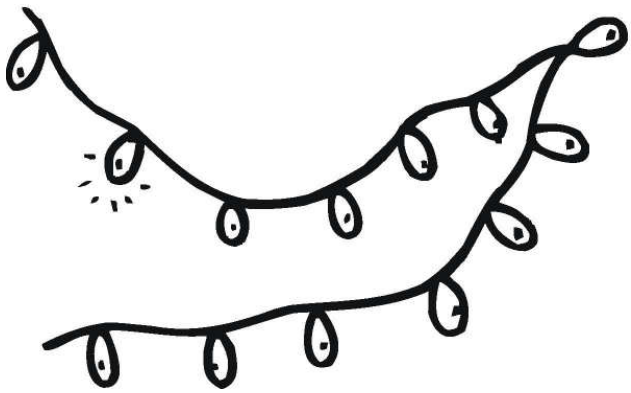

© www.jufsanne.com